ПРОЦЕНУВАЊЕ И СПОРЕДУВАЊЕ ЗАФАТНИНА
ВТОРО ОДДЕЛЕНИЕ

Процени ја зафатнината на секој објект на сликата.

1)

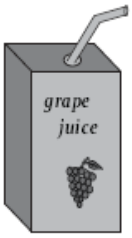

- 2 L
- 200 mL
- 20 mL

2)

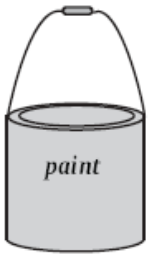

- 50 mL
- 50 L
- 5 L

3)

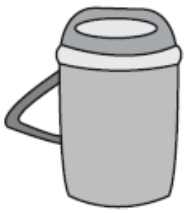

- 3.5 L
- 35 mL
- 350 mL

4)

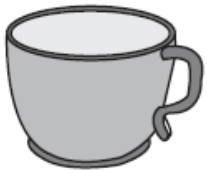

- 100 mL
- 10 mL
- 10 L

5)

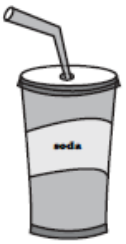

- 40 mL
- 4 L
- 400 mL

6)

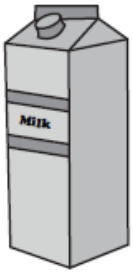

- 15 mL
- 1.5 L
- 150 mL

7)

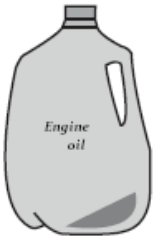

- 4 L
- 400 mL
- 40 L

8)

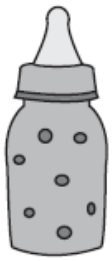

- 20 L
- 20 L
- 200 mL

Спореди го капацитетот и пополни го квадратот со соодветен симбол **<**, **>** или **=** на секој проблем.

1)

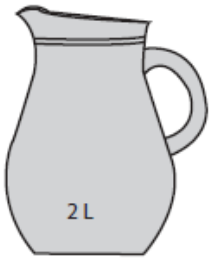

☐

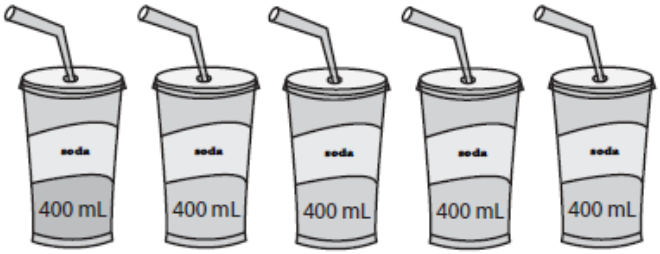

2)

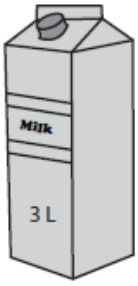

☐

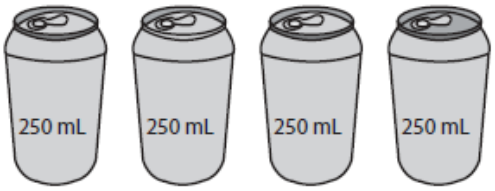

3)

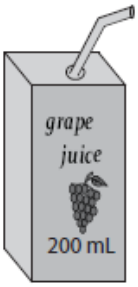

☐

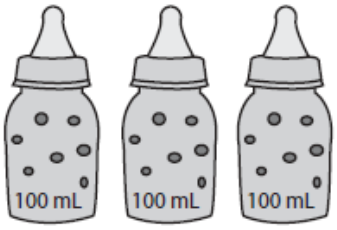

4)

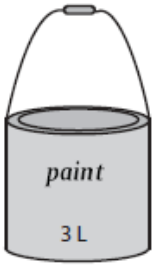

☐

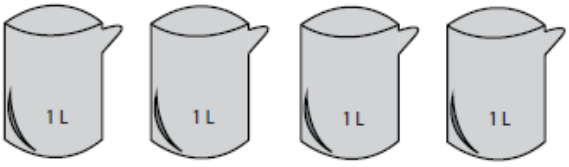

5)

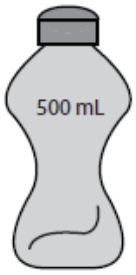

☐

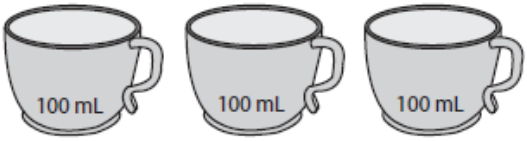